LE NOMBRE JUSTE★

1	2	3
4	5	6
7	8	9

Comment faire ?

Avec les nombres et les opérations proposées, je dois trouver le nombre juste :

	Le nombre juste★
+ - x	
12	5 + 4 +3 =12 Ou 4 x 3 = 12
1 – 2 – 3 – 4 – 5	

Je ne peux utiliser les nombres qu'une seule fois !

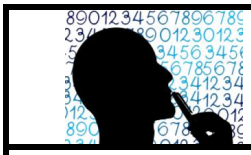	Le nombre juste★	1
+ - x **24** 1 – 2 – 3 – 4 – 5		

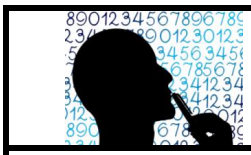	Le nombre juste★	2
+ - x **20** 2 – 5 – 7 – 8 – 10		

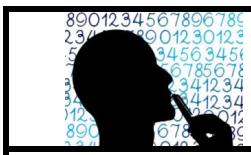	Le nombre juste★	3
+ - x **17** 4 – 8 – 5 – 5 - 10		

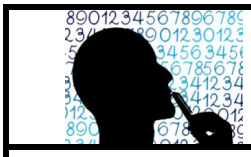

Le nombre juste★ 4

+ - x

25

5 – 7 – 8 - 10 – 10

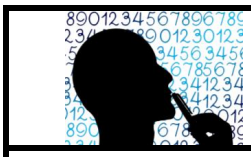

Le nombre juste★ 5

+ - x

23

1 – 2 – 4 – 6 – 8 – 2

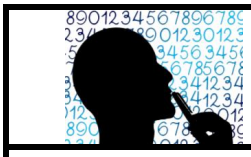

Le nombre juste★ 6

+ - x

28

10 – 25 – 5 – 2 – 1

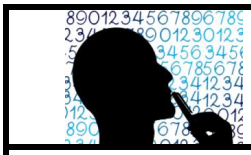	Le nombre juste★	7
+ - x **39** 25 – 25 – 5 – 10 – 1		

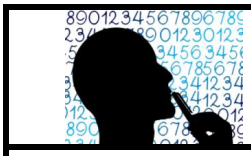	Le nombre juste★	8
+ - x **47** 20 – 5 – 2 – 20 – 1		

.

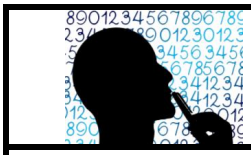	Le nombre juste★	9
+ - x **27** 25 – 10 – 7 – 8 – 5		